4.

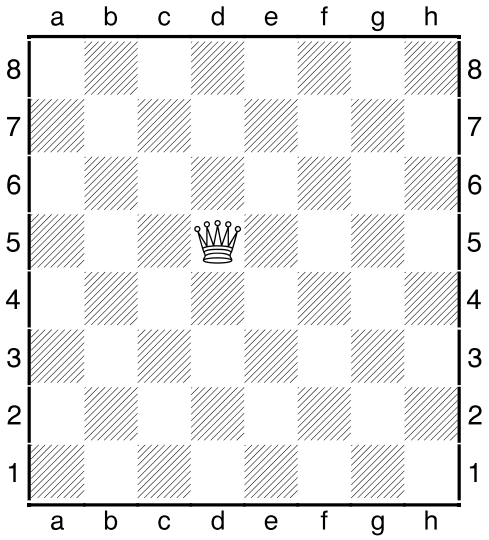

LA MARCHE DE LA DAME

1)

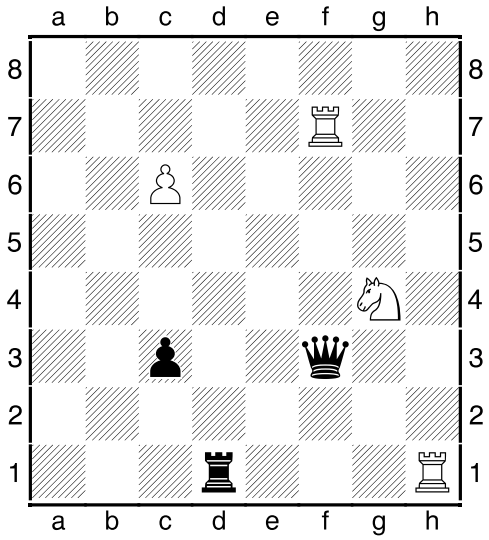

Met un X sur toutes les cases ou la dame blanche peut jouer au prochain coup.

3)

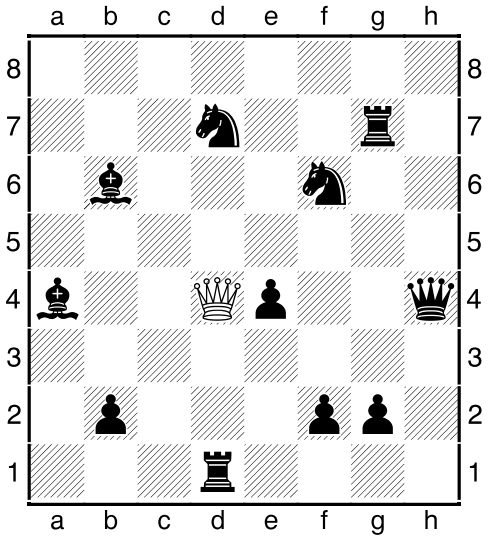

Met un X sur toutes les cases ou la dame noire peut jouer au prochain coup.

2)

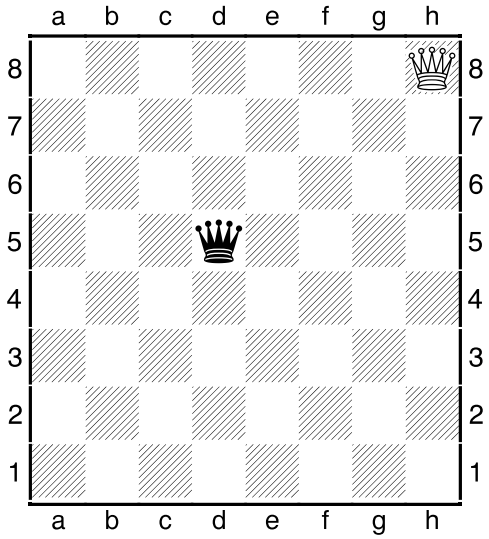

Encercle les **pièces noires** que la dame peut capturer au prochain coup.

4) Laquelle des deux dames contrôle le plus de cases, la blanche ou la noire._____

NOM :_____