# 7. LA PROMOTION

**1)**

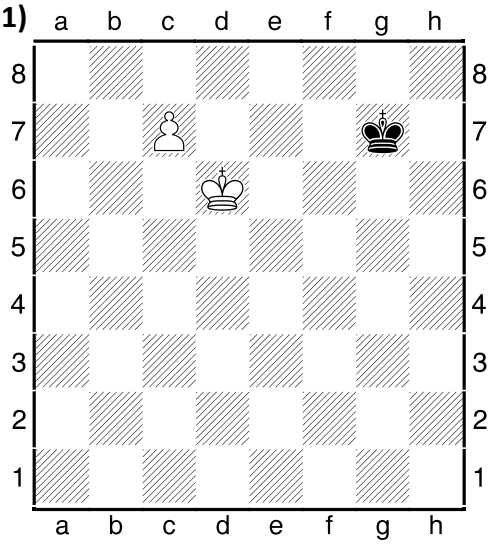

Au prochain coup , les blancs avancent le pion c7 en c8. En quelles pièces le pion peut-il se transformer? _____
_____
_____

**2)**

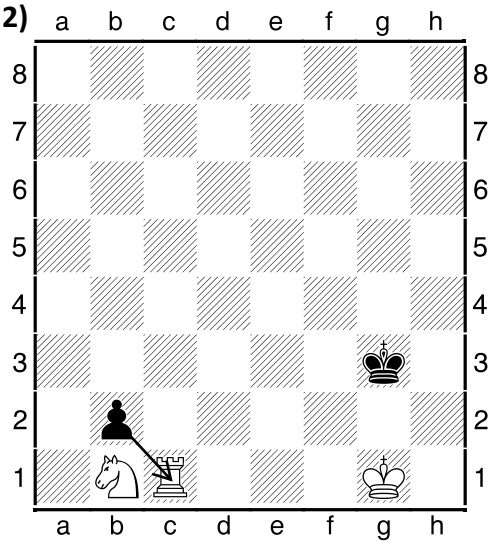

Le pion noir capture la Tour. En quoi doit-il se transformer pour faire échec et mat ? _____

**3)**

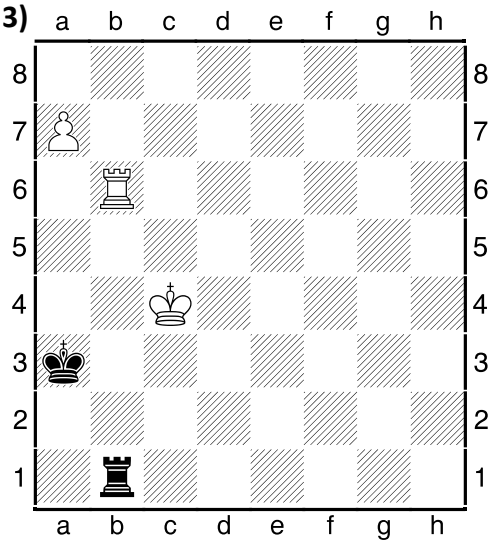

Les blancs jouent et font échec et mat, comment?_____
_____

**4)**

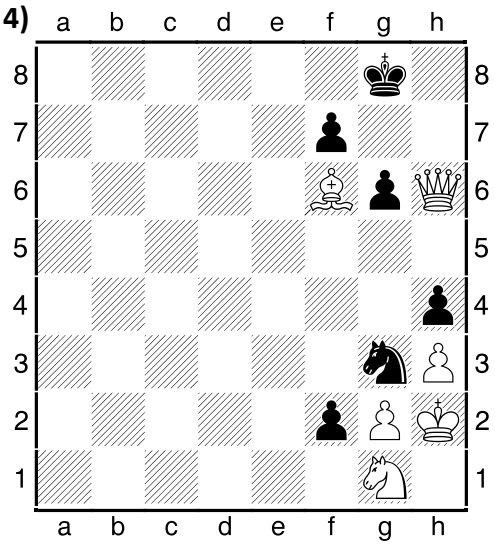

a) Les noirs jouent et font échec et mat, comment?_____
b) Jusqu'à combien de dames peut-on avoir aux échecs?_____

NOM :_____